いくつ　あるかな？１（積み木）

みぎの　つみきは　 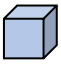 　が　いくつで　できていますか。

つみきと　おなじ　かずだけ、みぎの　ますめに　○を　かきましょう。

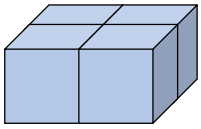	○	○	○	○	

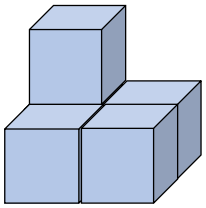					

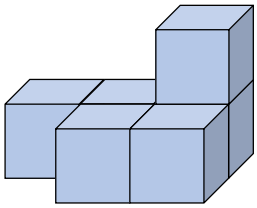					

さくらぷりんと
www.kodomoprint.com

いくつ　あるかな？２（積み木）

みぎの　つみきは　 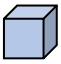 　が　いくつで　できていますか。

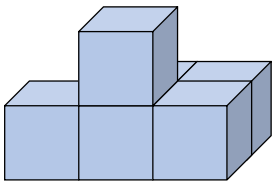

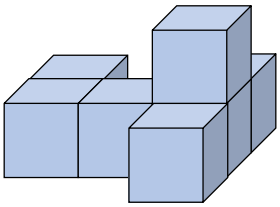

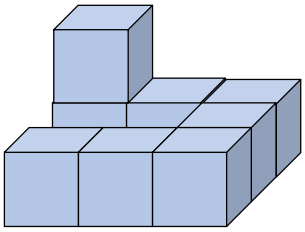

つみきと　おなじ　かずだけ、みぎの　ますめに　〇を　かきましょう。

さくらぷりんと
www.kodomoprint.com

いくつ　あるかな？３（積み木）

みぎの　つみきは　 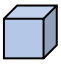 　が　いくつで　できていますか。

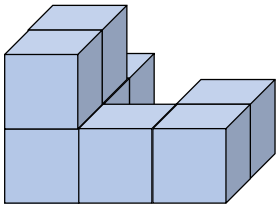

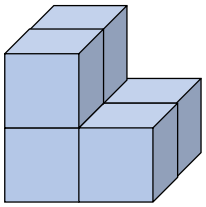

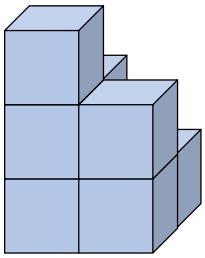

つみきと　おなじ　かずだけ、みぎの　ますめに　○を　かきましょう。

さくらぷりんと
www.kodomoprint.com

いくつ　あるかな？4（積み木）

みぎの　つみきは　 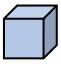 　が　いくつで　できていますか。

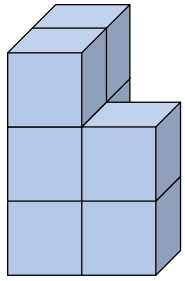

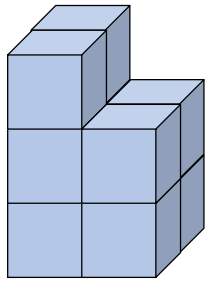

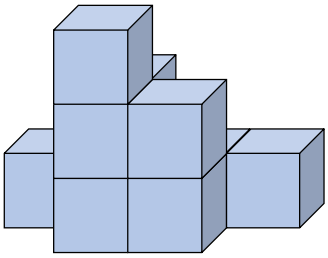

つみきと　おなじ　かずだけ、みぎの　ますめに　〇を　かきましょう。

さくらぷりんと
www.kodomoprint.com